5.4. Aja arvutamine kella järgi

151.

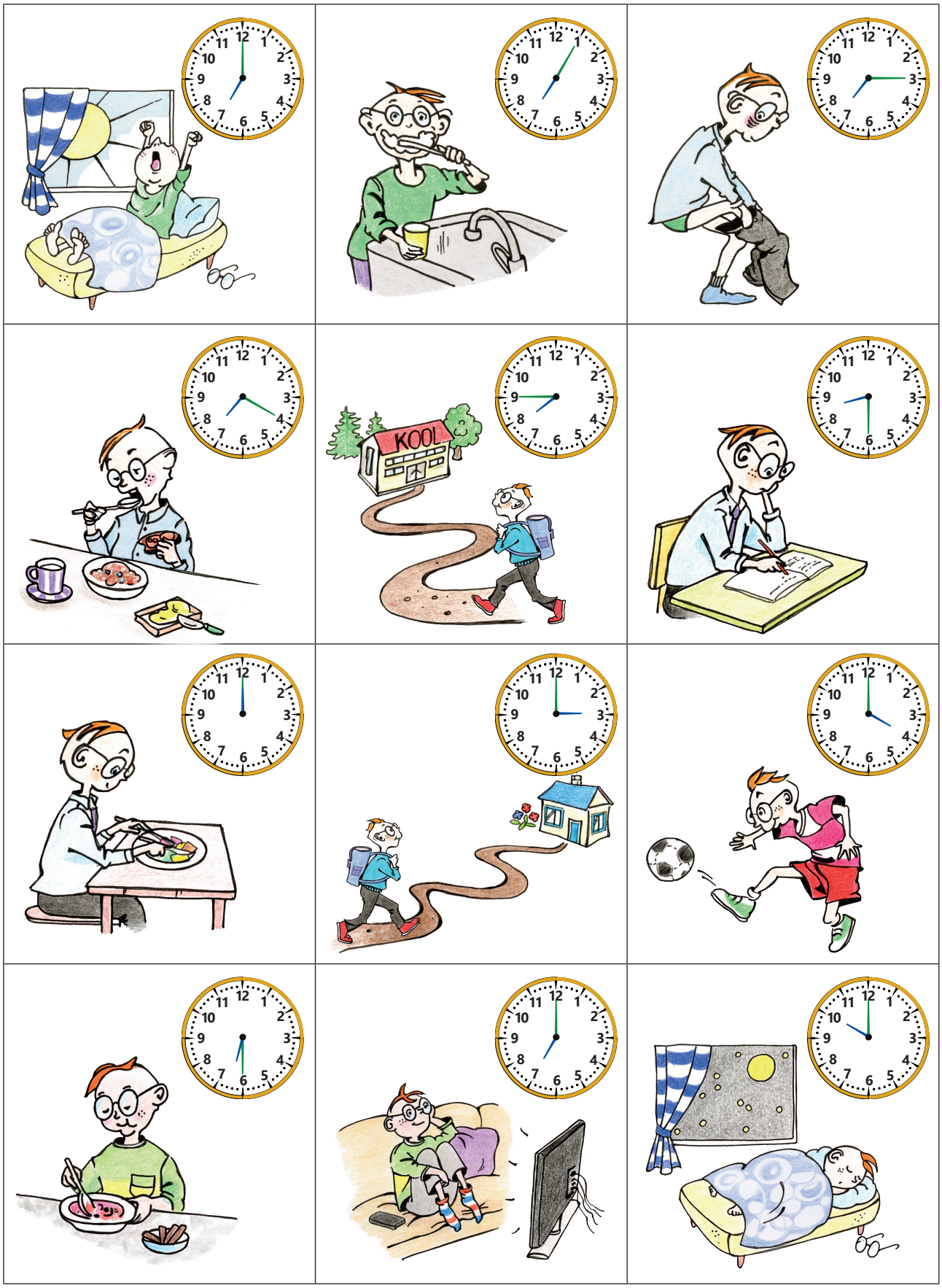

Vaata pilte. Räägi Raineri päevast. Kui kaua aega kulub poisil igale tegevusele?

152. Täida tabelid.

I	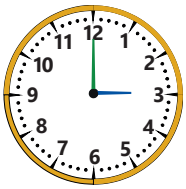 ..... :	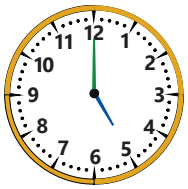 ..... :	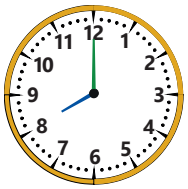 ..... :	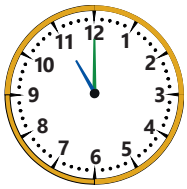 ..... : .....
3 tunni pärast	..... :	..... :	..... :	..... : .....
11 tunni pärast	..... :	..... :	..... :	..... : .....

II	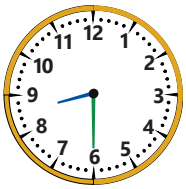 ..... :	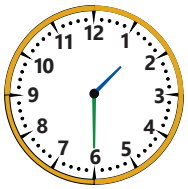 ..... :	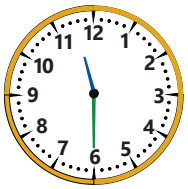 ..... :	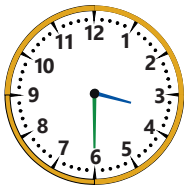 ..... : .....
2 tunni pärast	..... :	..... :	..... :	..... : .....
10 tunni pärast	..... :	..... :	..... :	..... : .....

III	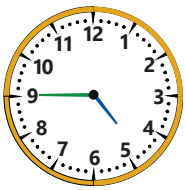 ..... :	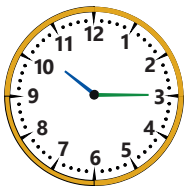 ..... :	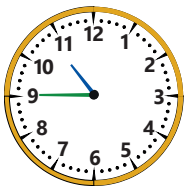 ..... :	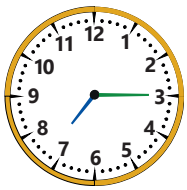 ..... : .....
4 tunni pärast	..... :	..... :	..... :	..... : .....
15 tunni pärast	..... :	..... :	..... :	..... : .....

153. Lahenda ülesanne.

Pere-kond Rahnu kolm last lähevad hommikul koos kooli. Tunnid algavad kõigil kell 8.15. Trevoril kestab koolipäev neli tundi. Maarika on koolis kuus ja pool tundi. Peeter on koolis seitse ja pool tundi. Mis kell igal lapsel kooli-päev lõpeb? Kui suur on kõige lühema ja kõige pikema kooli-päeva vahe?

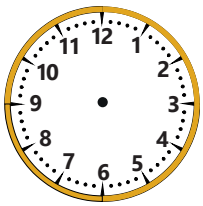

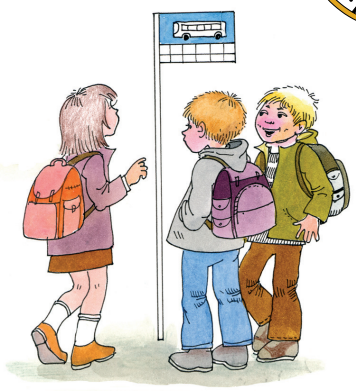

Maarika

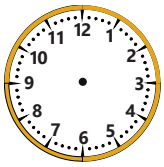

Peeter

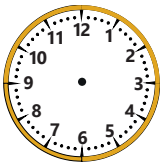

Trevor

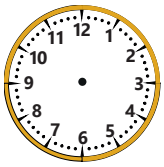

154.

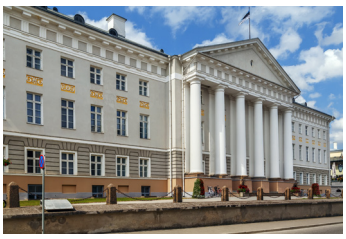

Lahenda ülesanne.

Tartust Tallinnasse sõidab buss kaks ja pool tundi. Tartust Valka kestab sõit tunni võrra vähem. Tartust Kuressaarde sõidab buss neli tundi kauem kui Valka. Kui kaua kestab sõit Tartust Valka ja Tartust Kuressaarde?

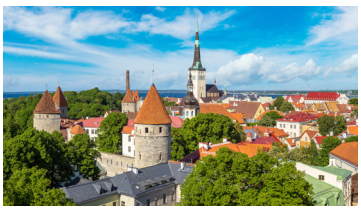

sõidu-aeg

..... h

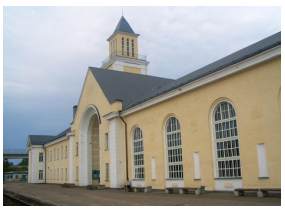

sõidu-aeg

..... h

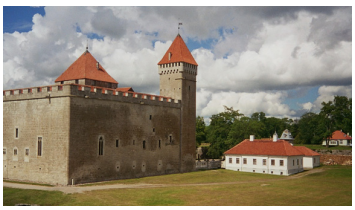

sõidu-aeg

..... h